TIN HỌC SGK LỚP 6 – BÀI 3 TRANG 137

Câu hỏi

Chọn hình ảnh đã chèn vào văn bản rồi:

- Kéo thả nút hình tròn xuất hiện ở các góc hình ảnh;
- Kéo thả nút hình vuông ở điểm giữa các cạnh của hình ảnh;
- Kéo thả nút hình tròn ở phía trên hình ảnh.

Quan sát sự thay đổi kích thước của hình ảnh và nội dung hình ảnh. Ghi lại nhận xét của em.

Lời giải bài 3 trang 137 Sách giáo khoa Tin học lớp 6

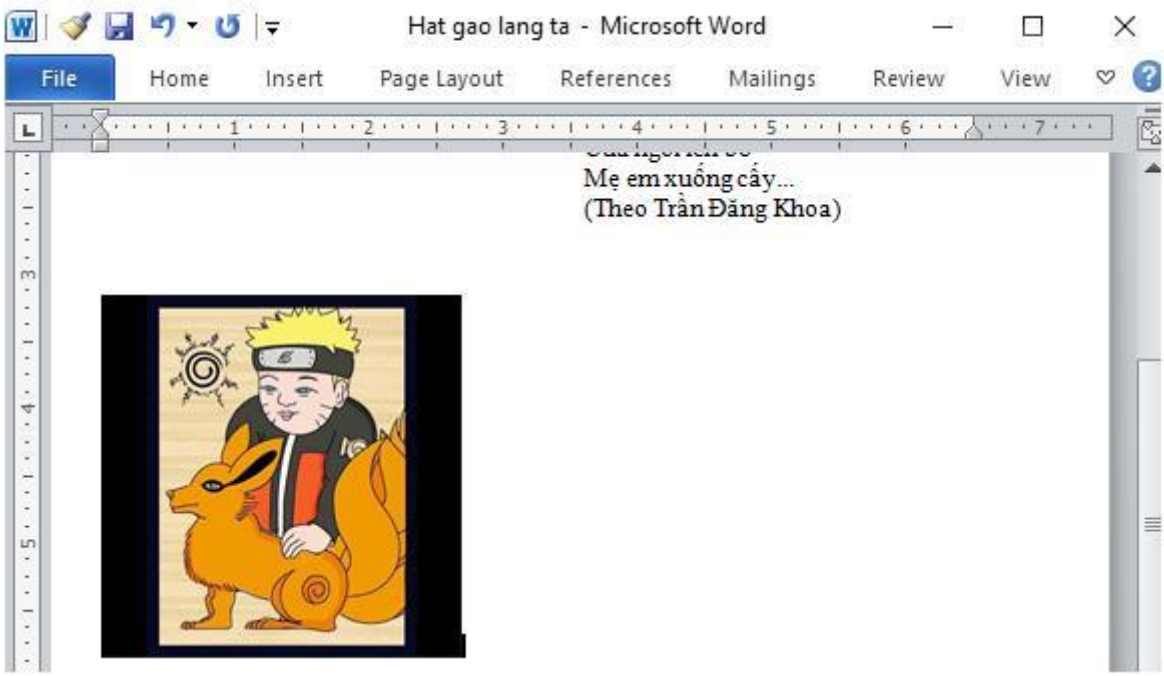

- Hình ảnh ban đầu:

- Sự thay đổi kích thước của hình ảnh và nội dung hình ảnh:

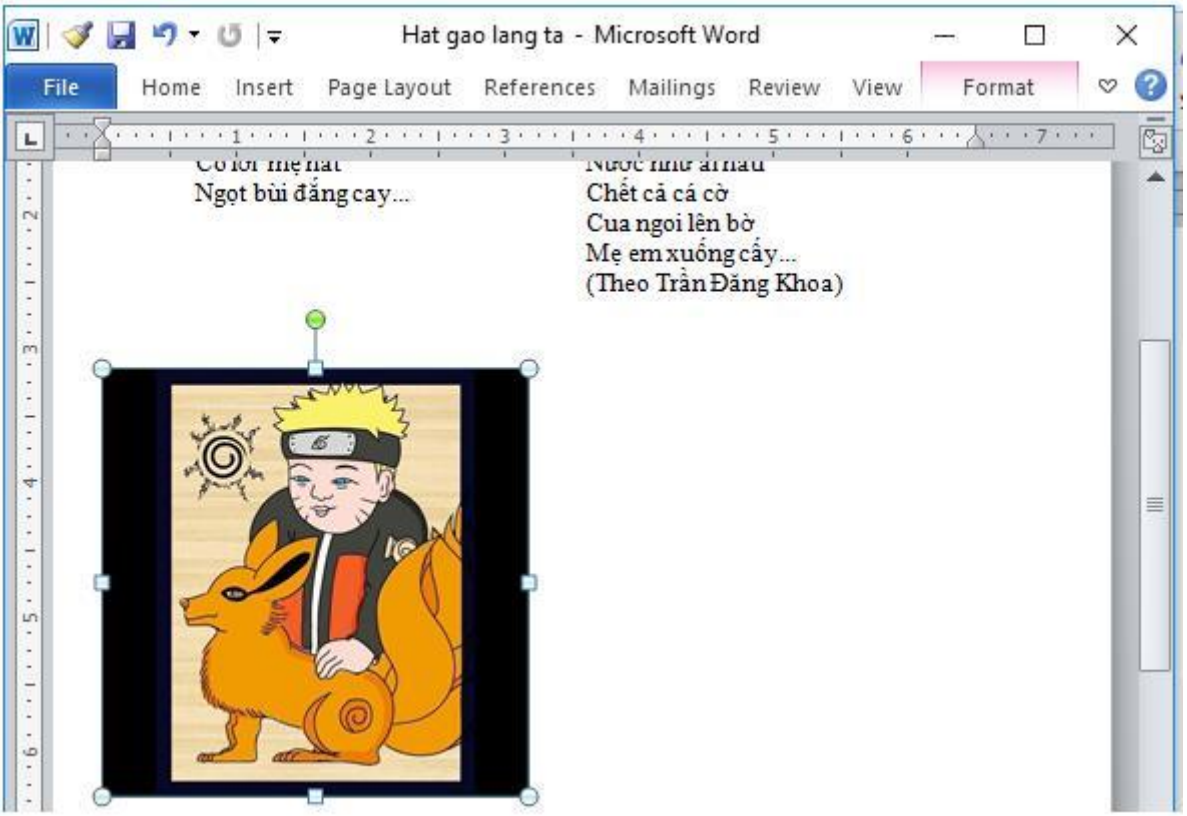

+ Kéo thả nút hình tròn xuất hiện ở các góc hình ảnh: nội dung hình ảnh không bị thay đổi, nhưng kích thước hình ảnh thay đổi.

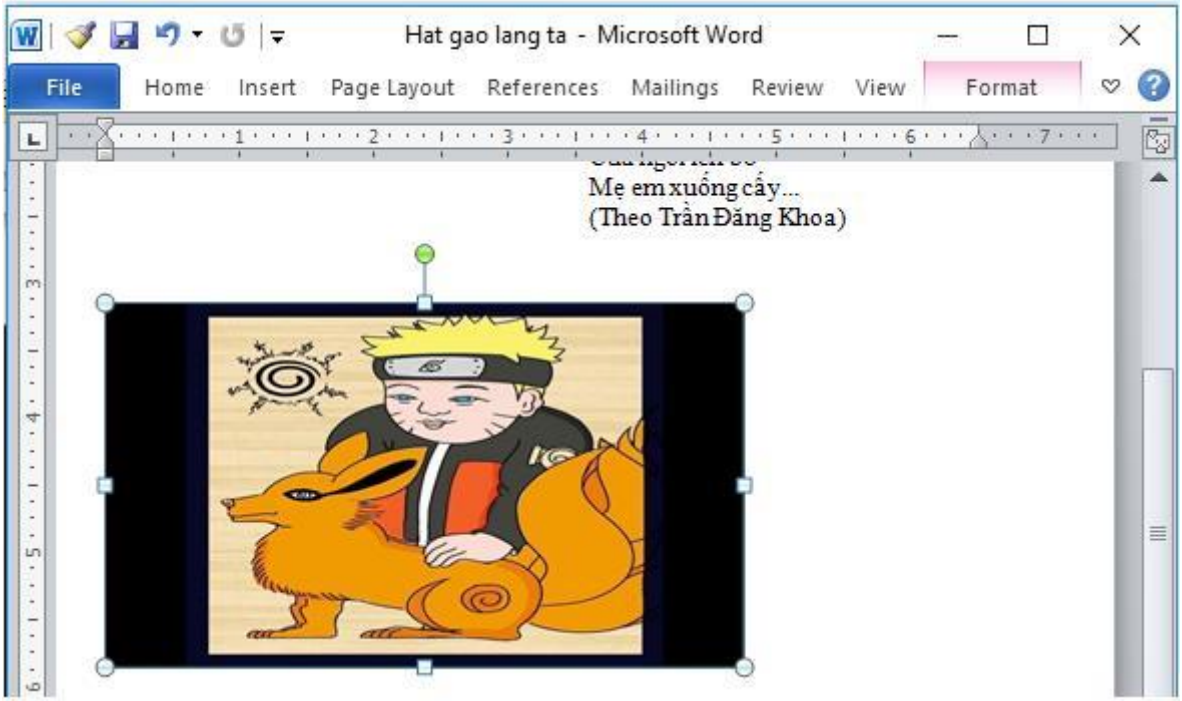

+ Kéo thả nút hình vuông ở điểm giữa các cạnh của hình ảnh: nội dung hình ảnh và kích thước hình ảnh đều bị thay đổi.

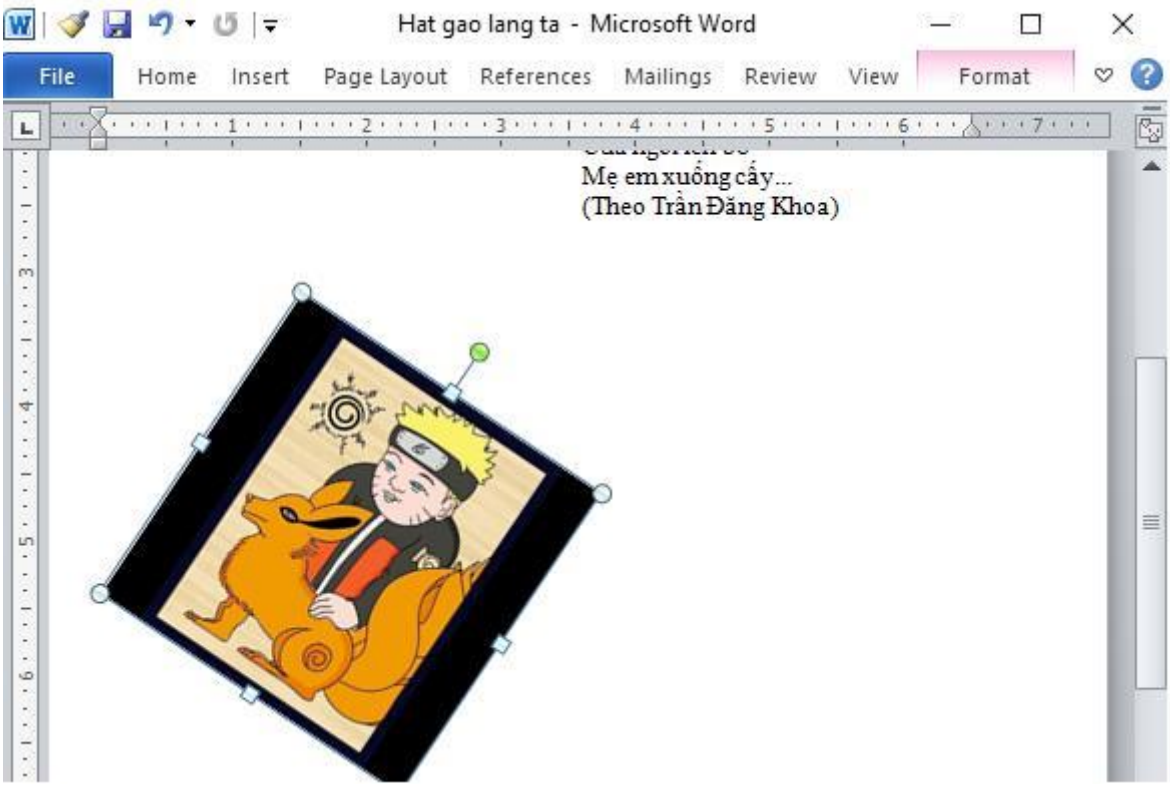

+ Kéo thả nút hình tròn ở phía trên hình ảnh: Cả nội dung hình ảnh và kích thước hình ảnh đều không bị thay đổi nhưng làm hình ảnh lệch đi so với phương ban đầu một góc nhất định.

***

Để các em học sinh lớp 6 học tốt môn Tin học 6, doctailieu.com đã tổng hợp lời giải bài tập SGK Tin học lớp 6 cho các em để giúp các em hiểu bài và ôn luyện bài được tốt hơn. Chúc các em học tốt môn học giàu tính ứng dụng này.